تم تحميل هذا الملف من موقع ملفات الكويت التعليمية

ملفات الكويت التعليمية

*للحصول على أوراق عمل لجميع الصفوف وجميع المواد اضغط هنا com.kwedufiles.www//:https

* للحصول على أوراق عمل لجميع مواد الصف الخامس اضغط هنا

https://kwedufiles.com/5

* للحصول على جميع أوراق الصف الخامس في مادة رياضيات ولجميع الفصول, اضغط هنا

https://kwedufiles.com/5math

* للحصول على أوراق عمل لجميع مواد الصف الخامس في مادة رياضيات الخاصة بـ الفصل الثاني اضغط هنا

https://www.kwedufiles.com/5math2

* لتحميل كتب جميع المواد في جميع الفصول للـ الصف الخامس اضغط هنا

https://www.kwedufiles.com/grade5

للحصول على جميع روابط الصفوف على تلغرام وفيسبوك من قنوات وصفحات: اضغط هنا bot_kwlinks/me.t//:https

الروابط التالية هي روابط الصف الخامس على مواقع التواصل الاجتماعي

مجموعة الفيسبوك

صفحة الفيسبوك

مجموعة التلغرام

بوت التلغرام

قناة التلغرام

رياضيات على التلغرام

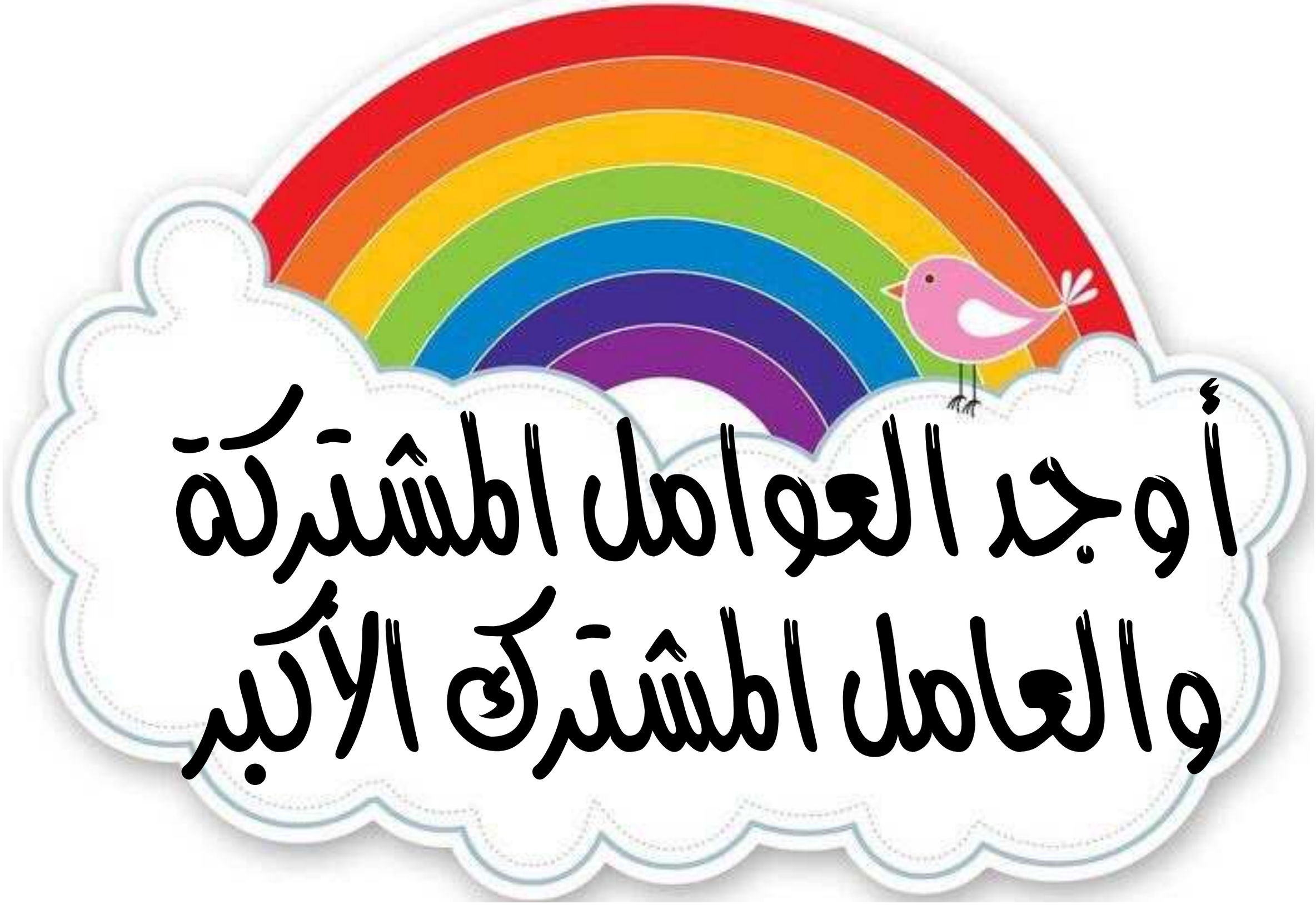

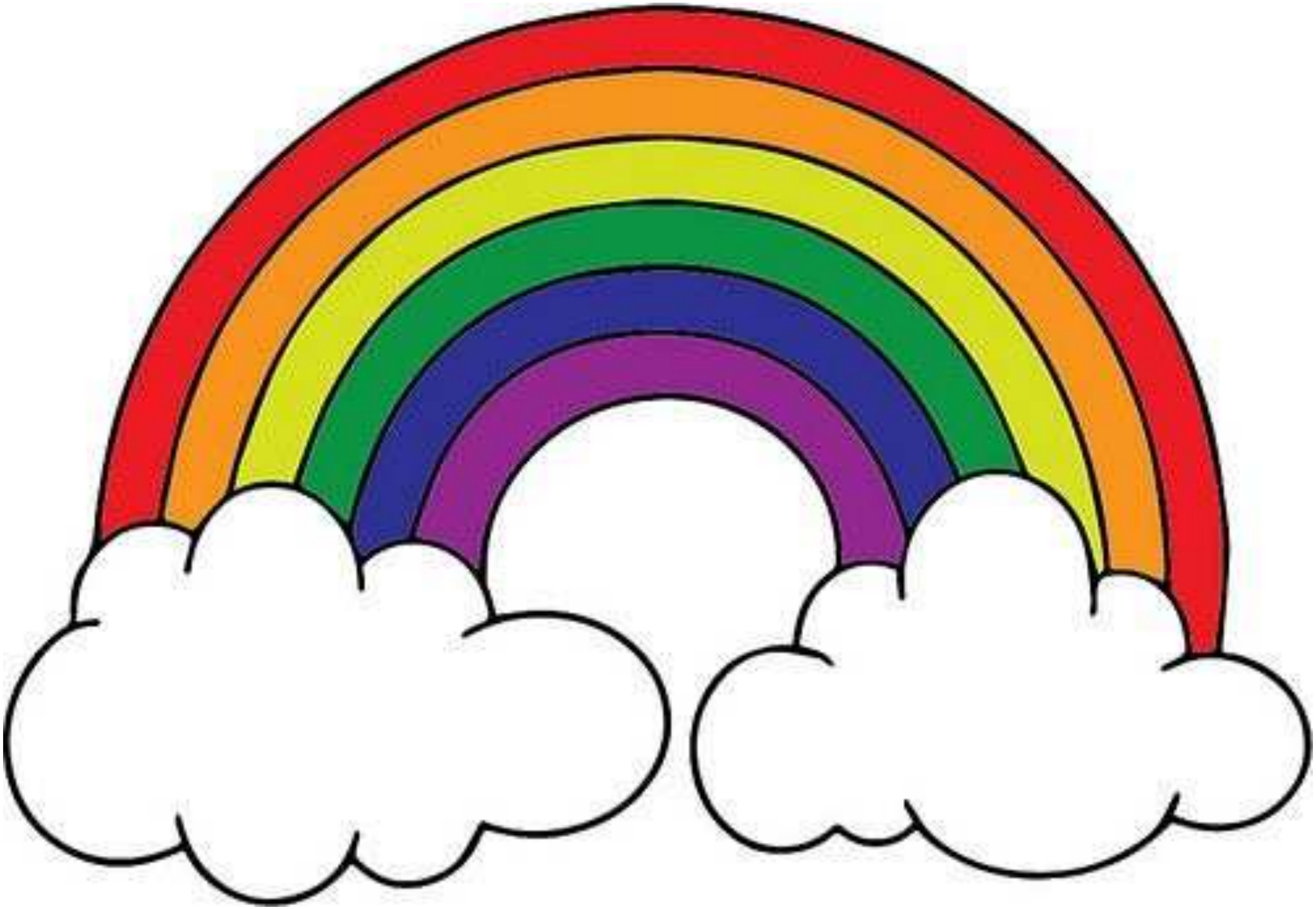

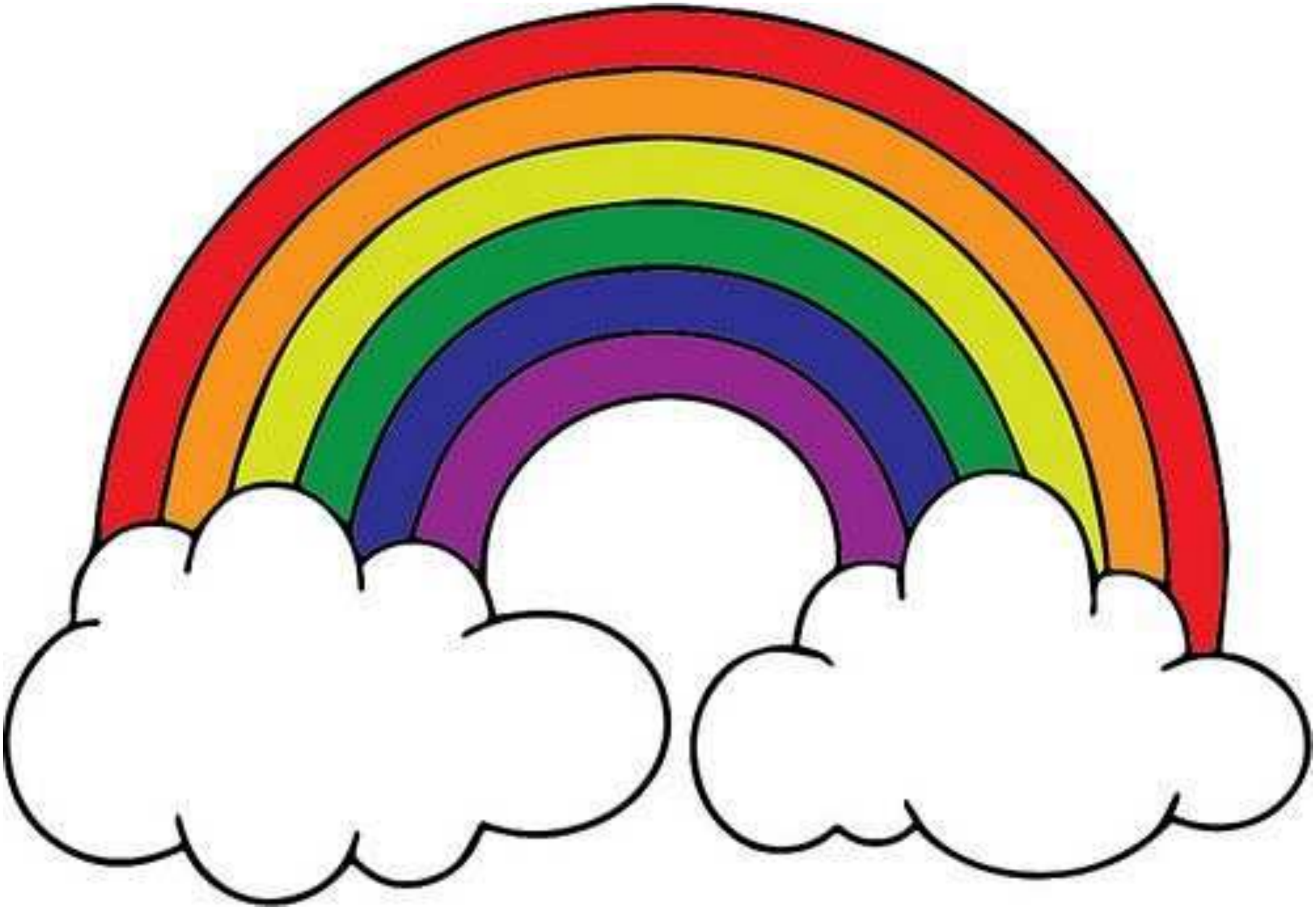

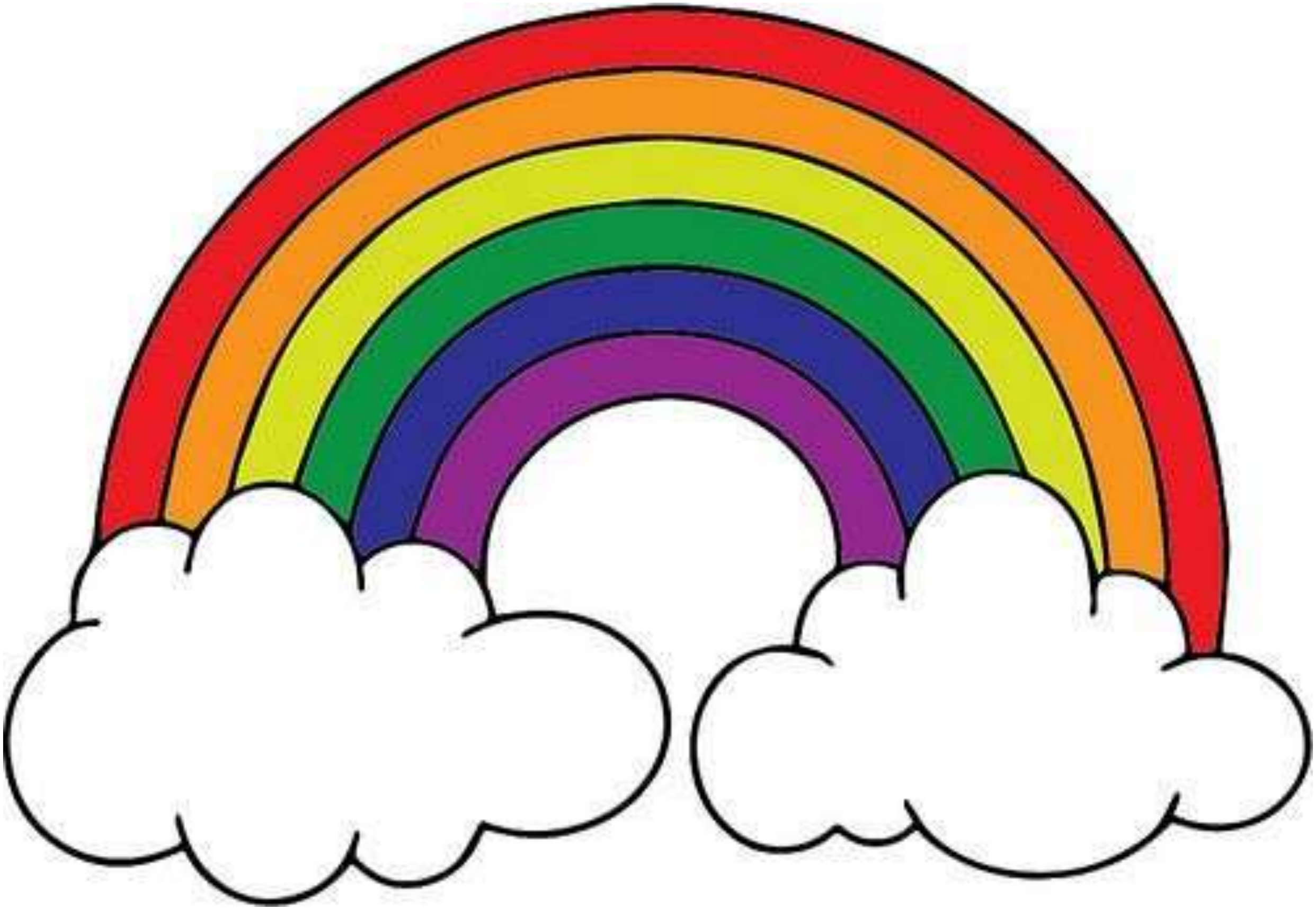

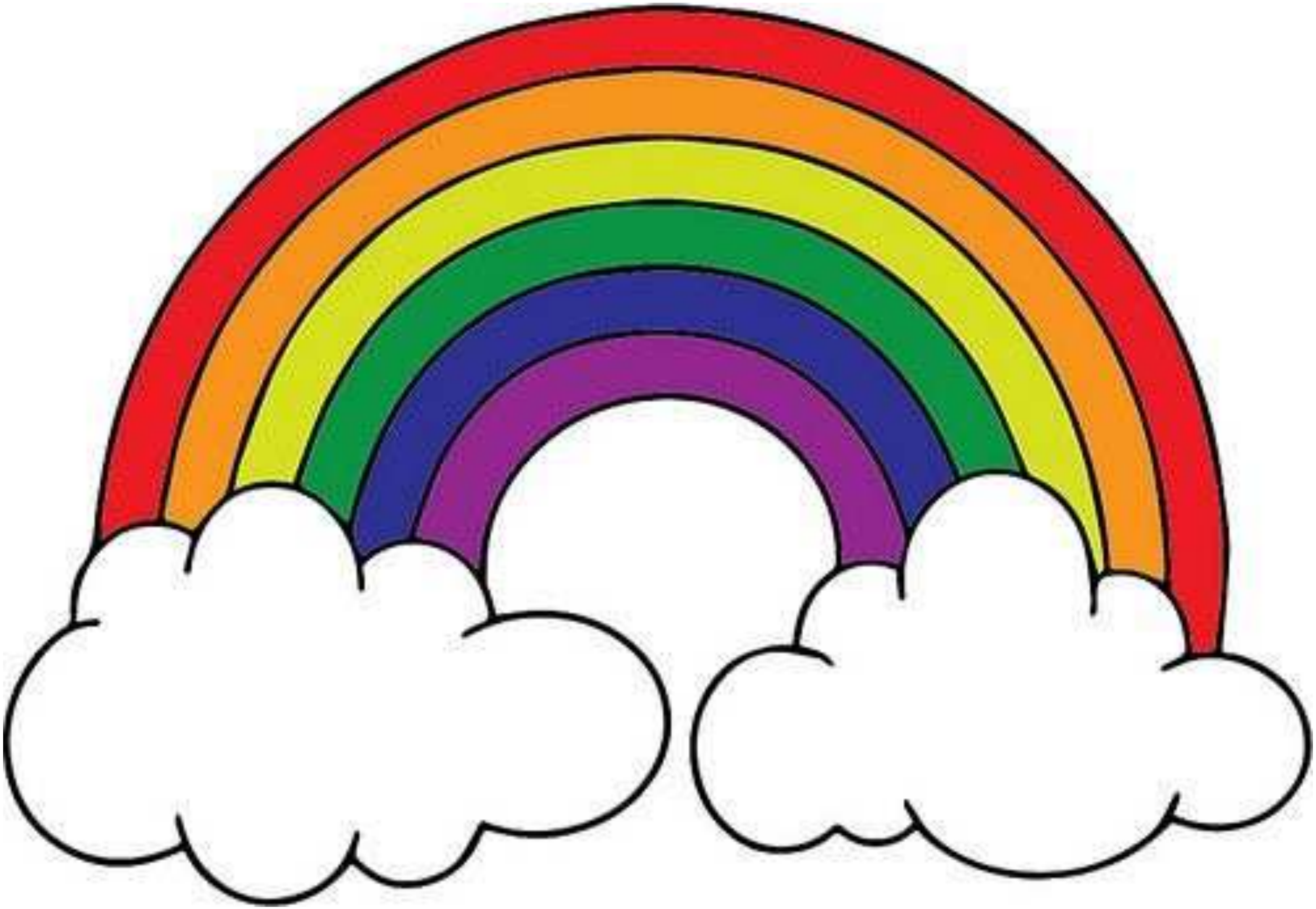

٤
أوجد العوامل المشتركة
والعامل المشترك الأكبر

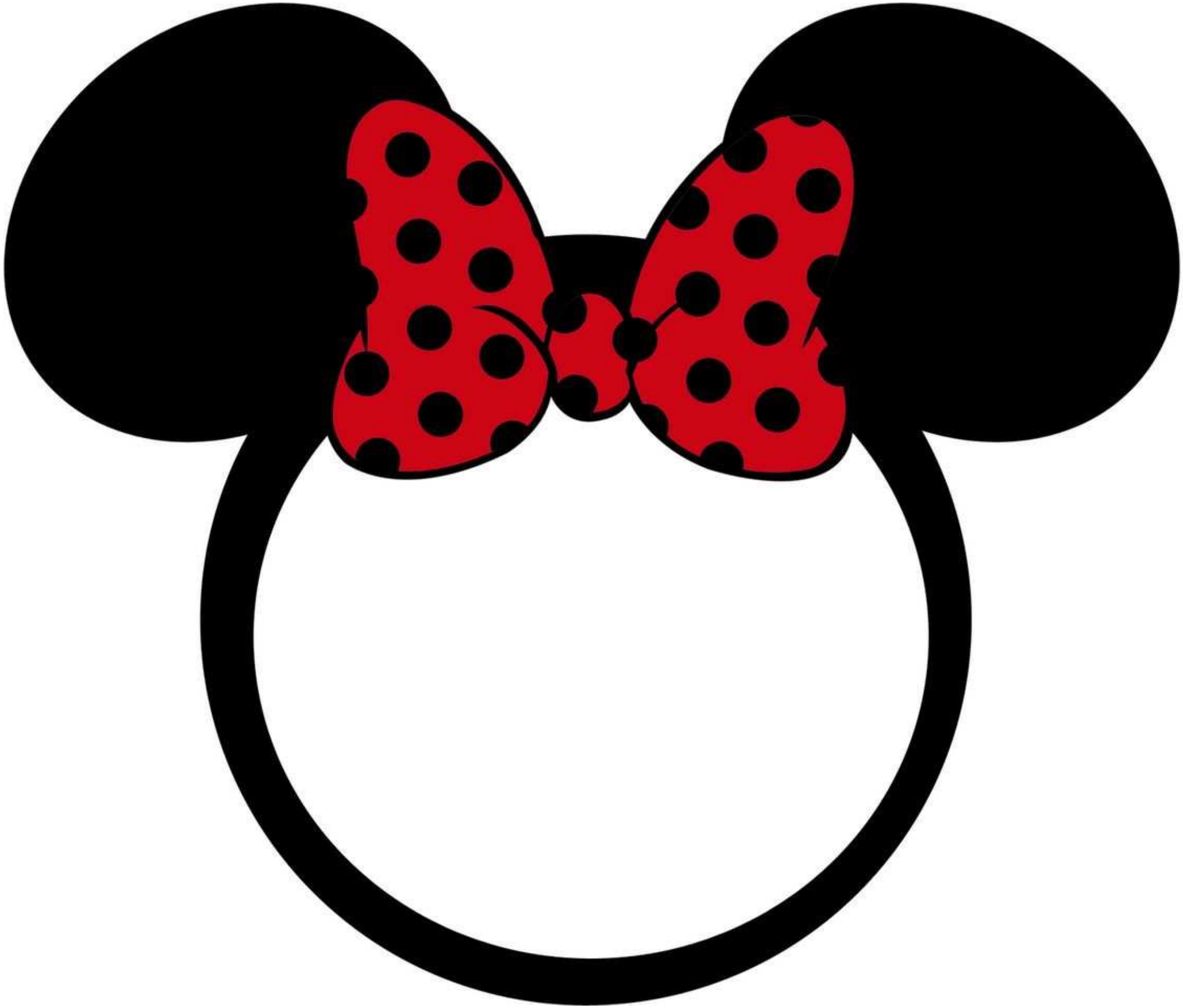

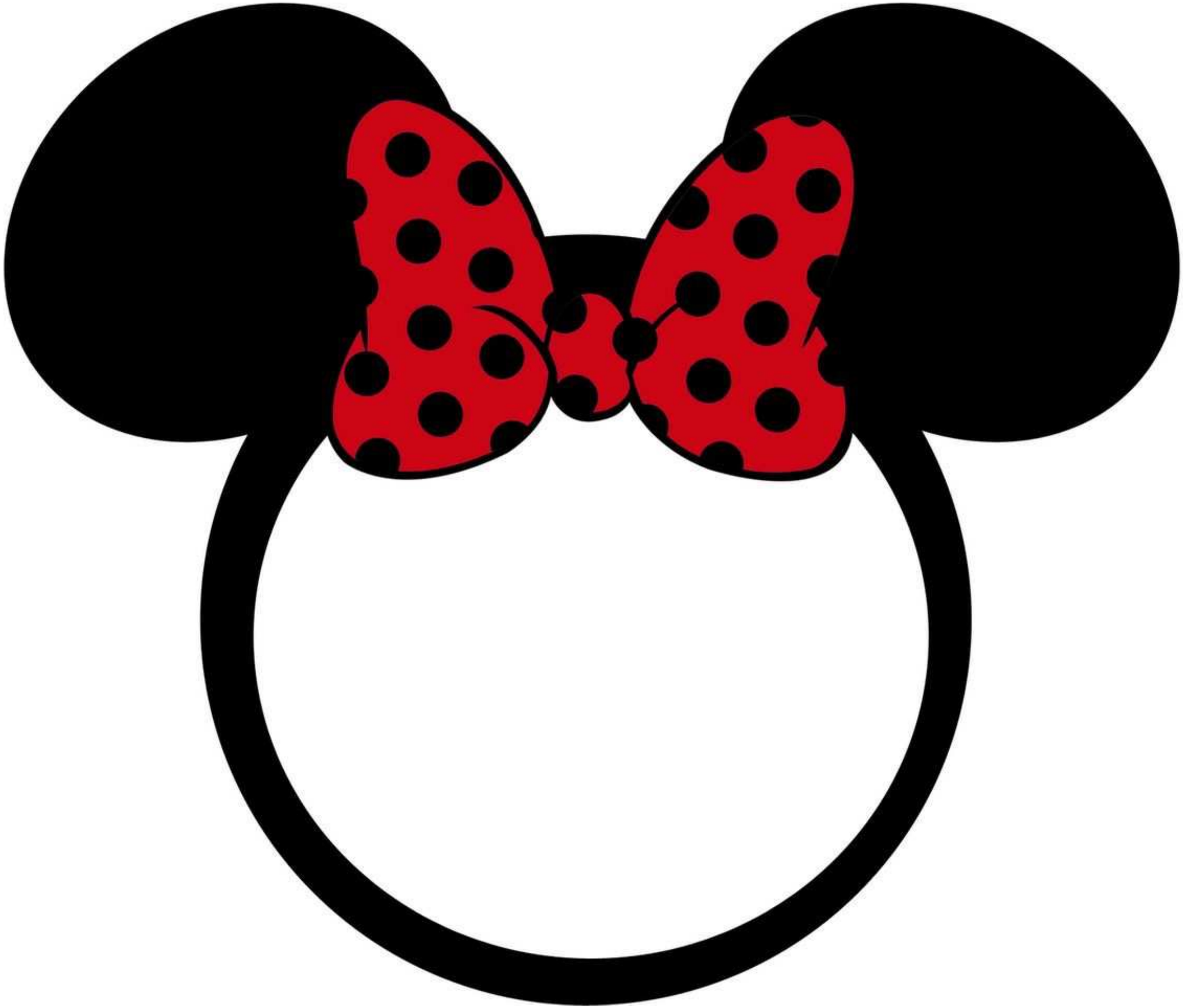

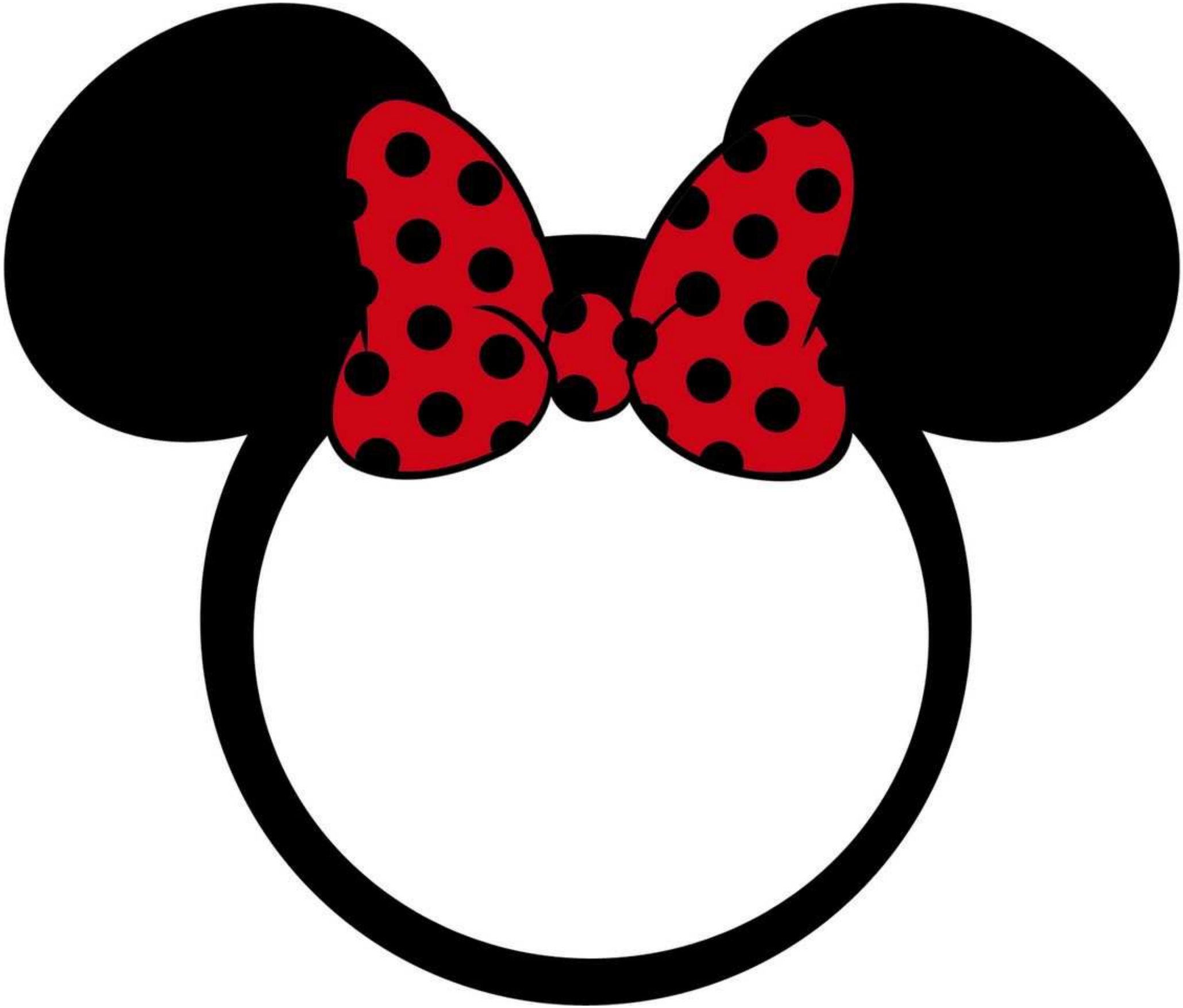

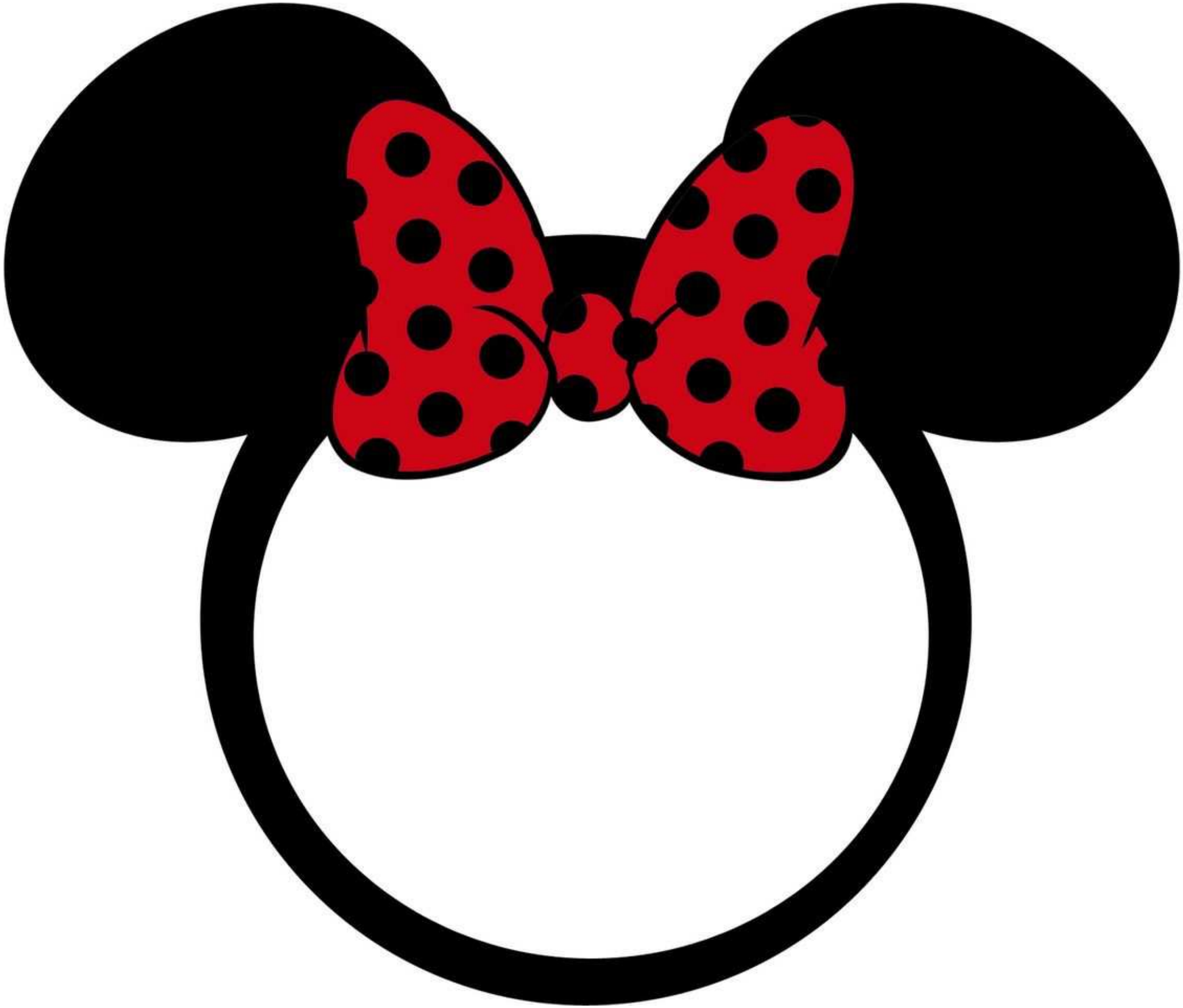

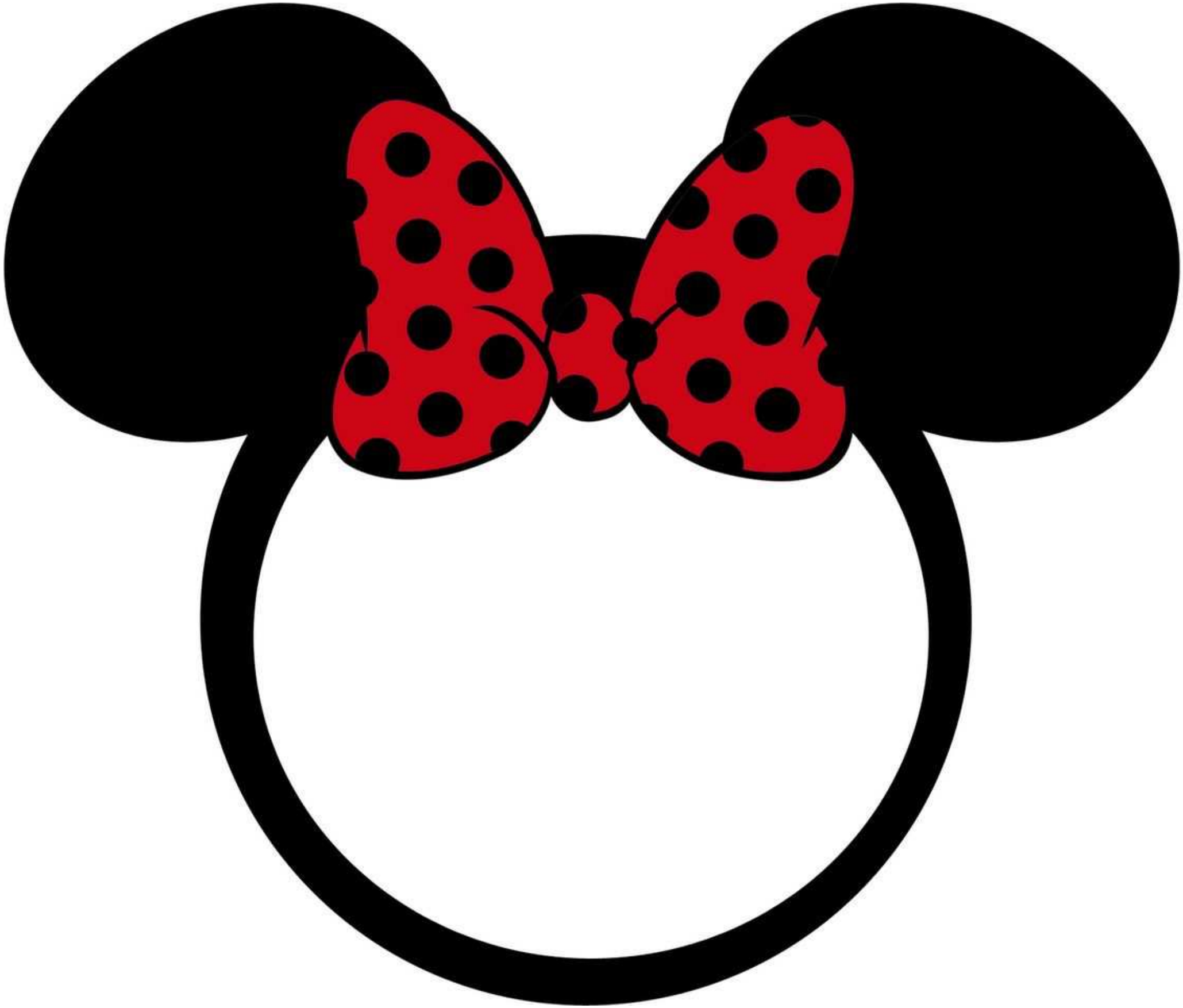

أوجد ابسط صوره لكل

الكسور التاليه :

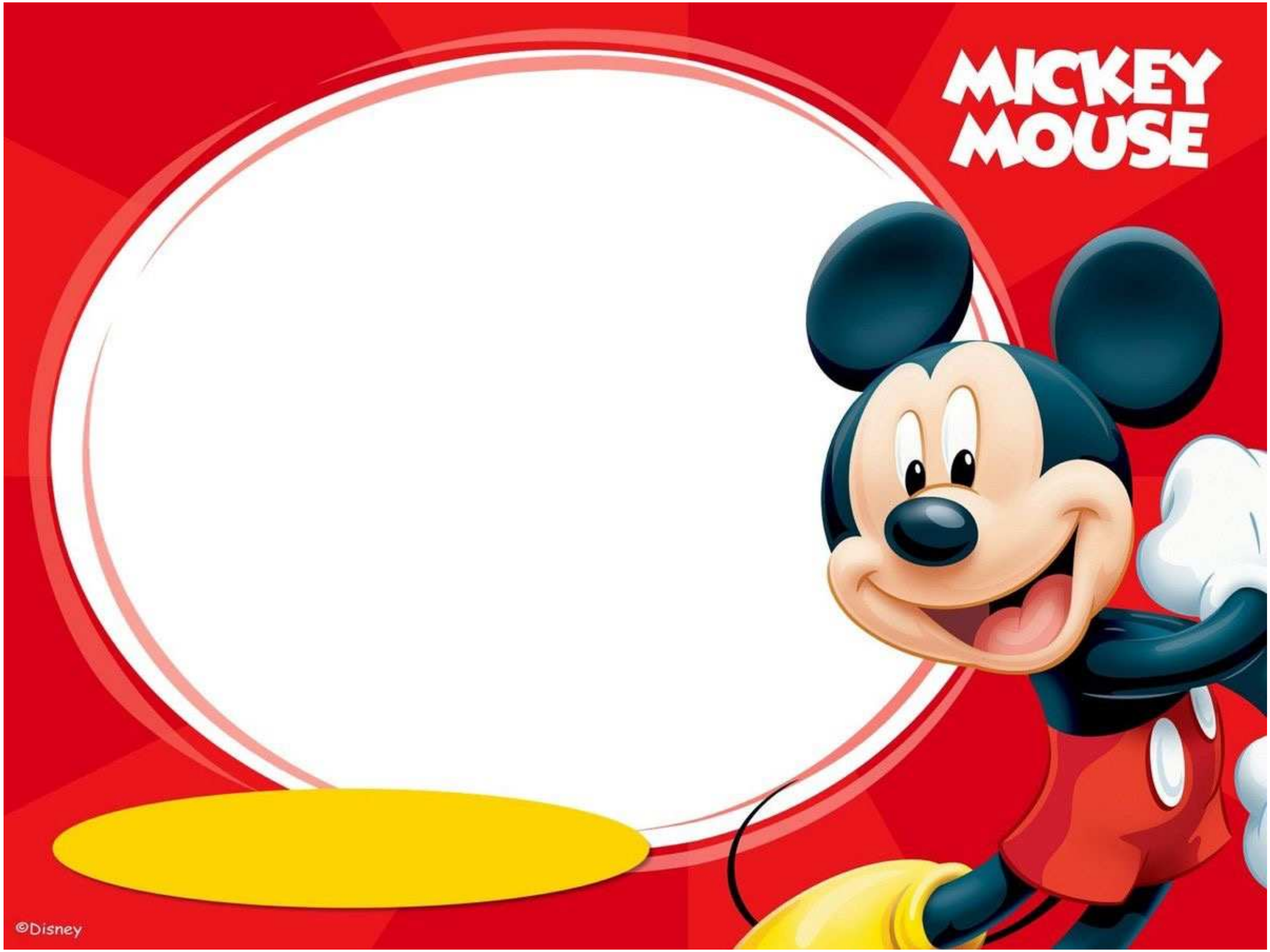

اكتب كلا من الكسور
المركبة التاليه على شكل
عدد كسري في ابسط
صوره أو على شكل كلي :

MICKEY
MOUSE
©Disney

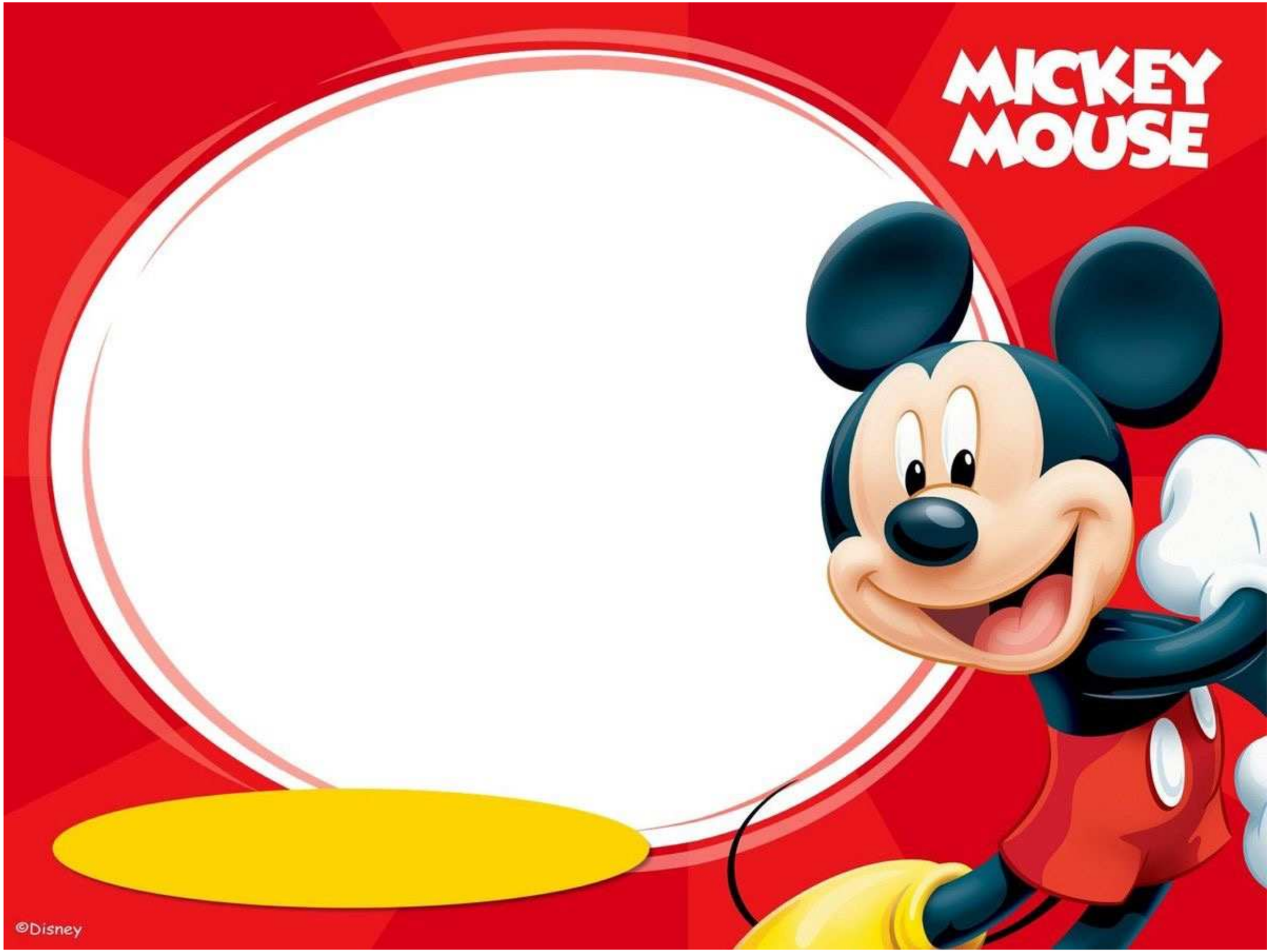
MICKEY
MOUSE
©Disney

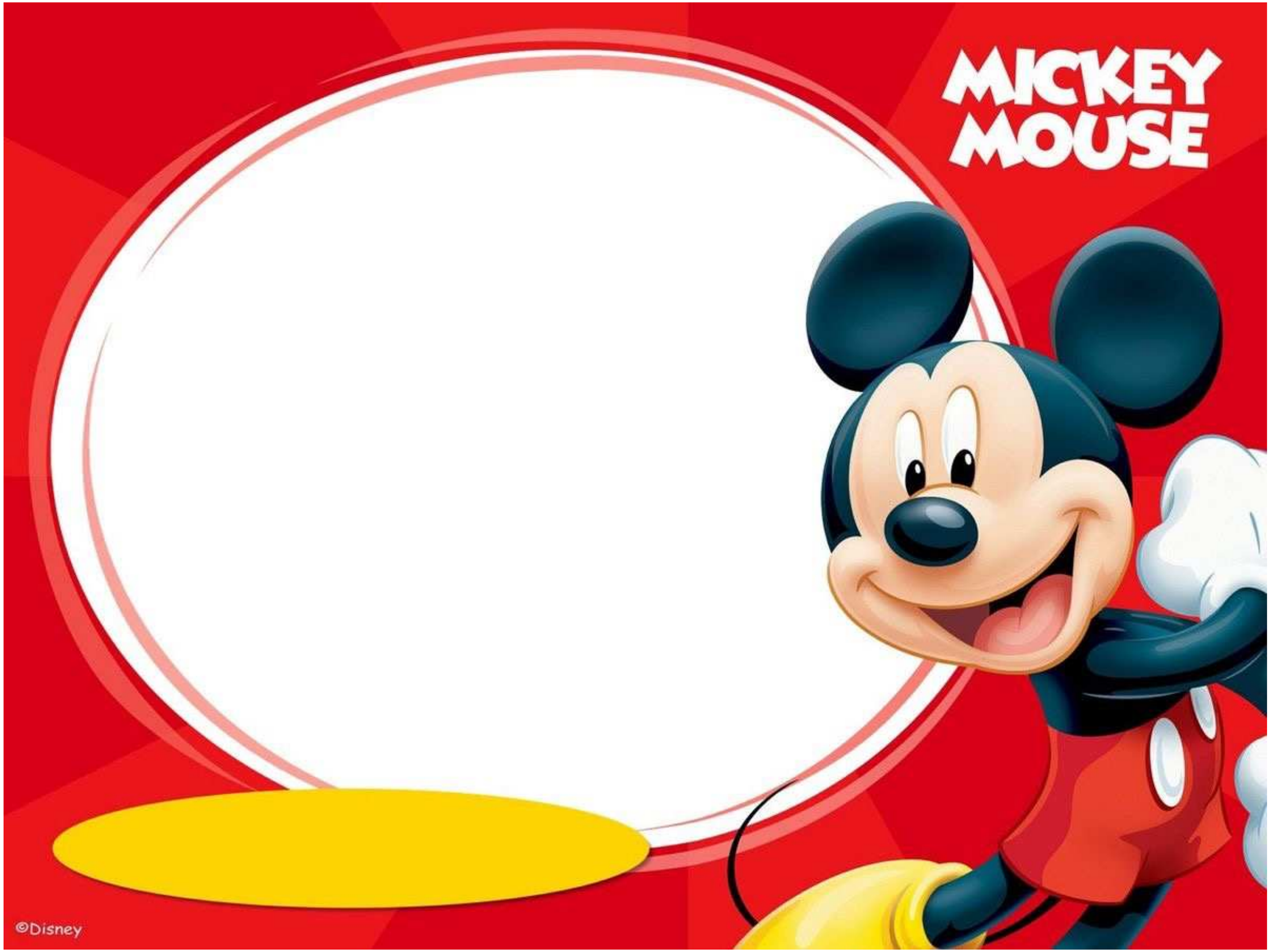
MICKEY
MOUSE
©Disney

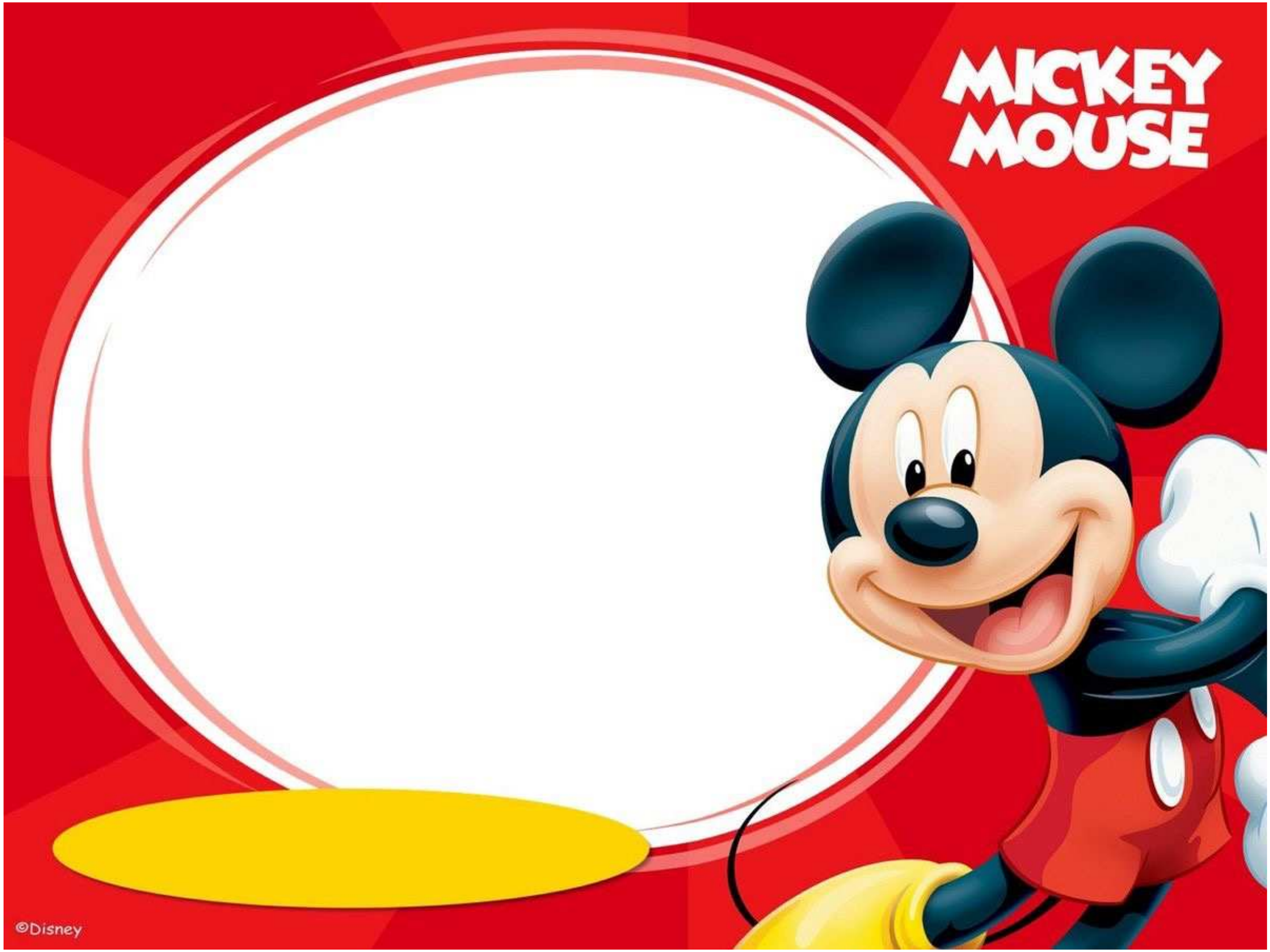
MICKEY
MOUSE
©Disney

أوجد المقام المشترك الأصغر لكل زوج من الكسور التالية

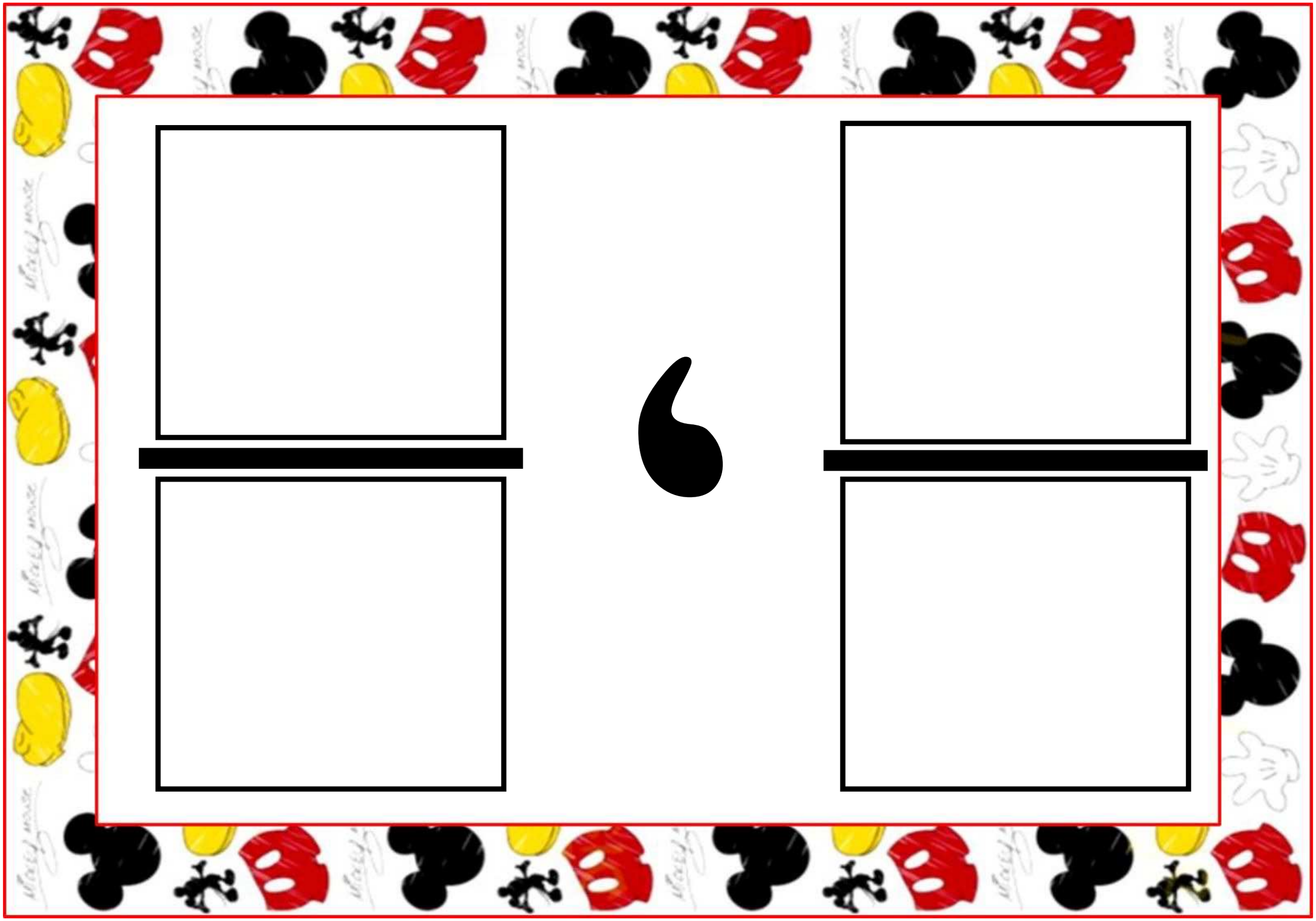

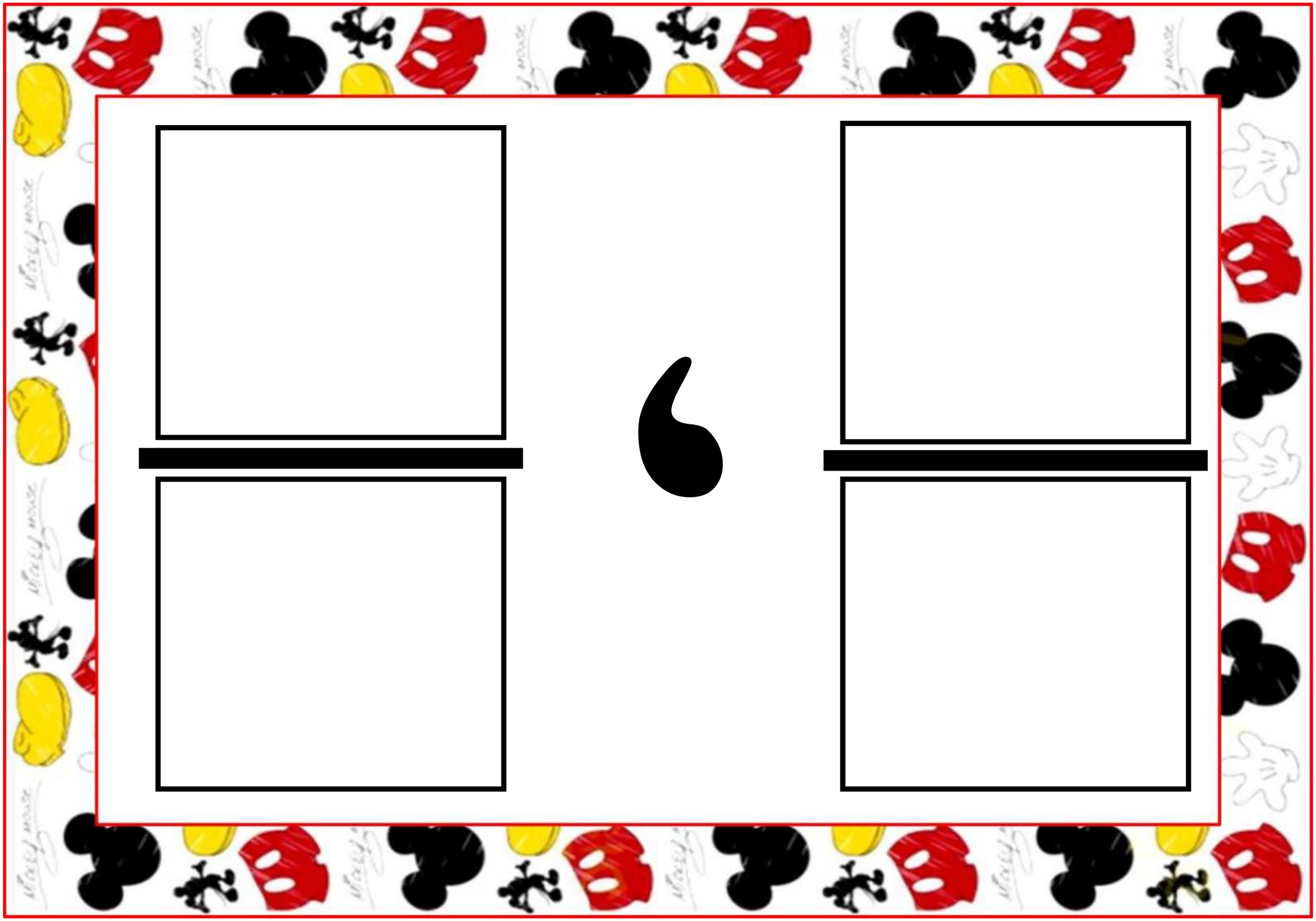

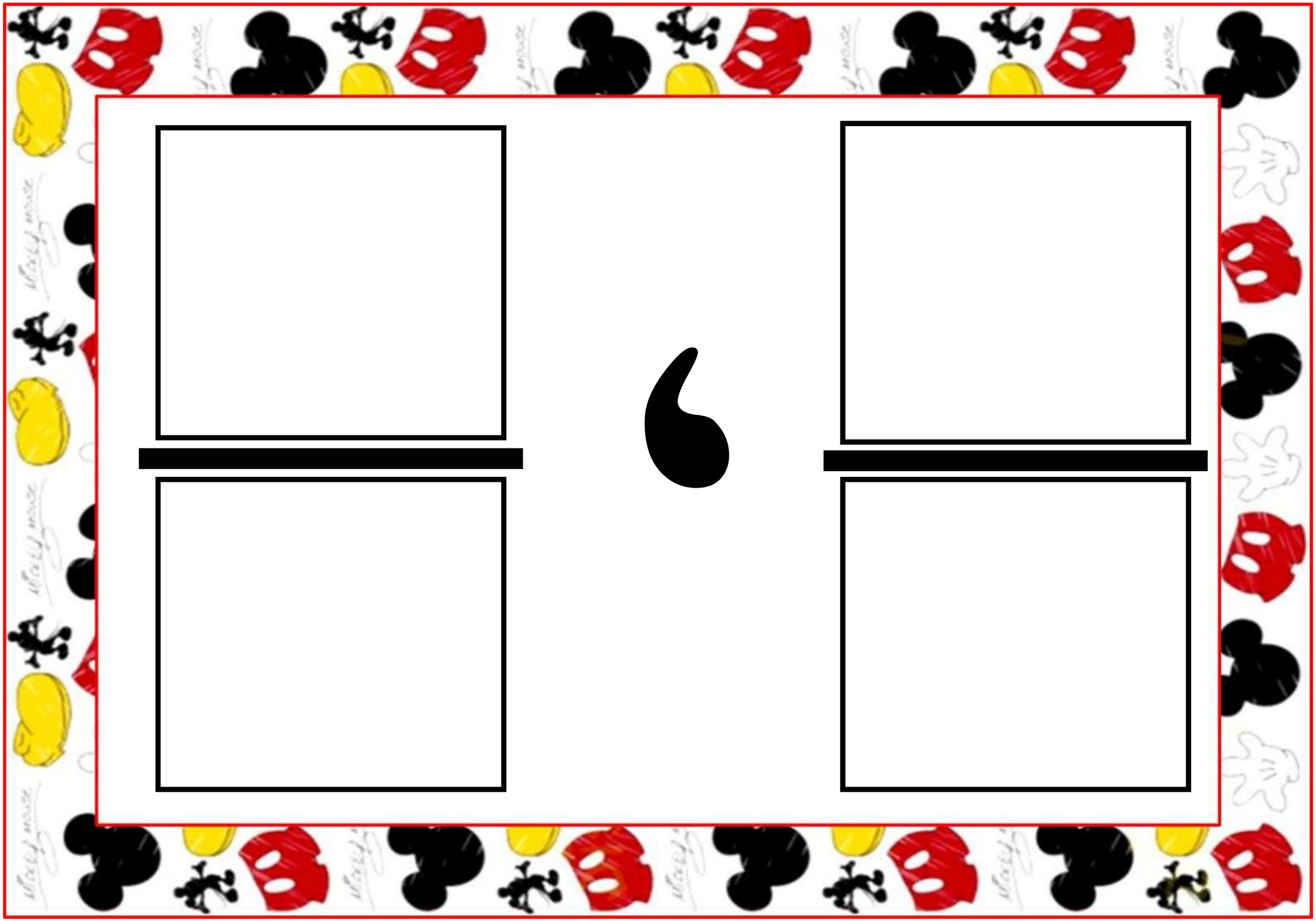

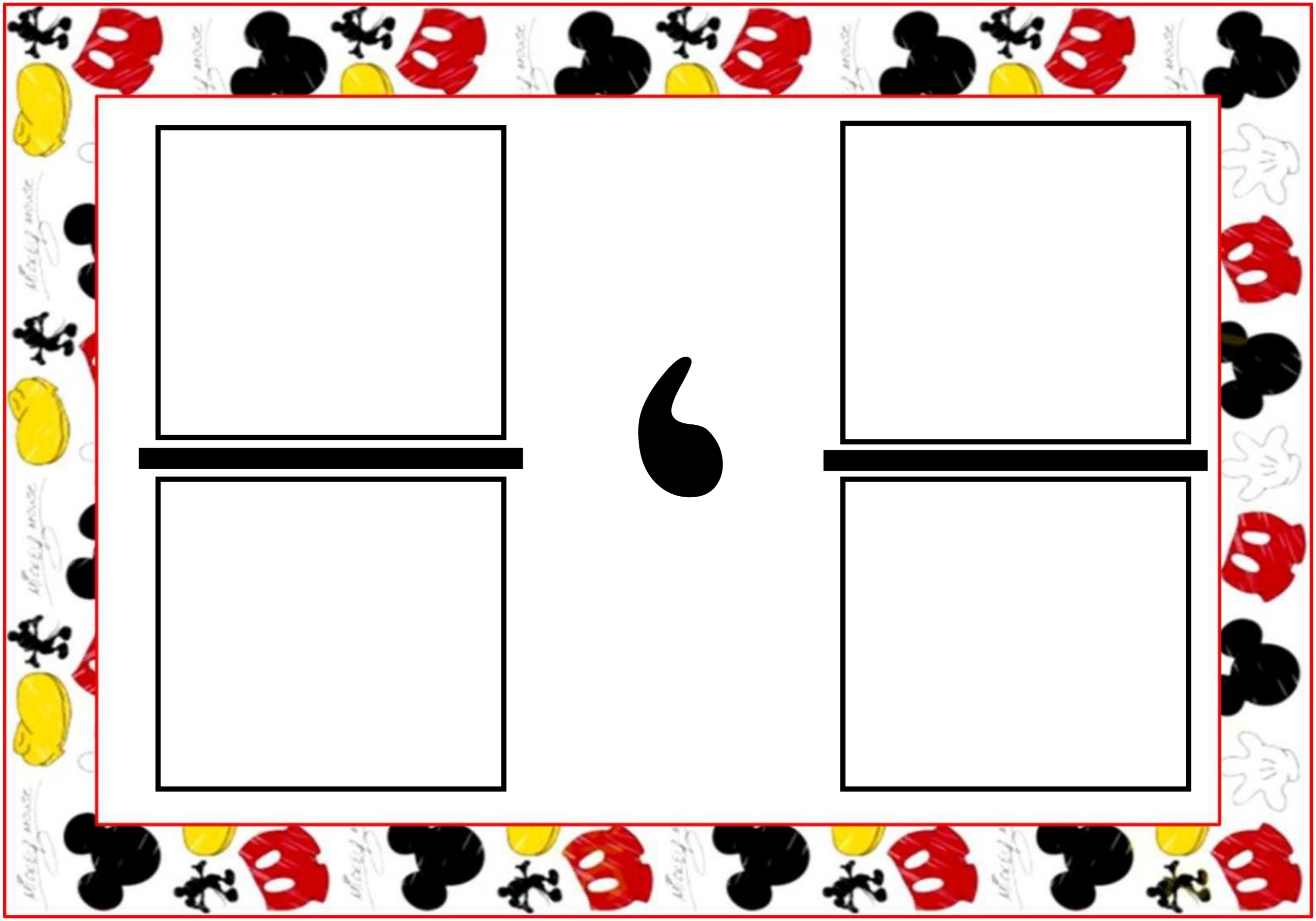

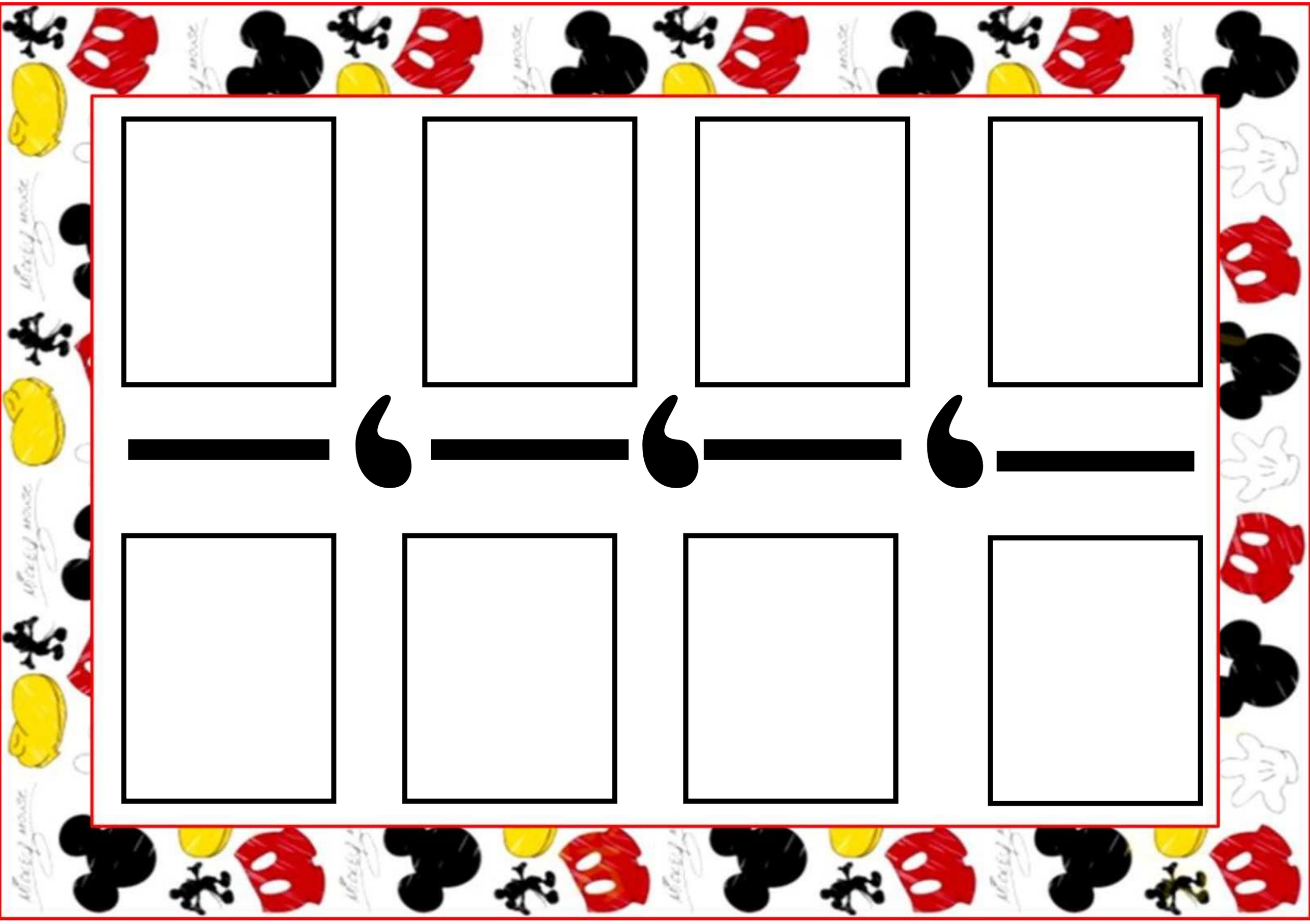

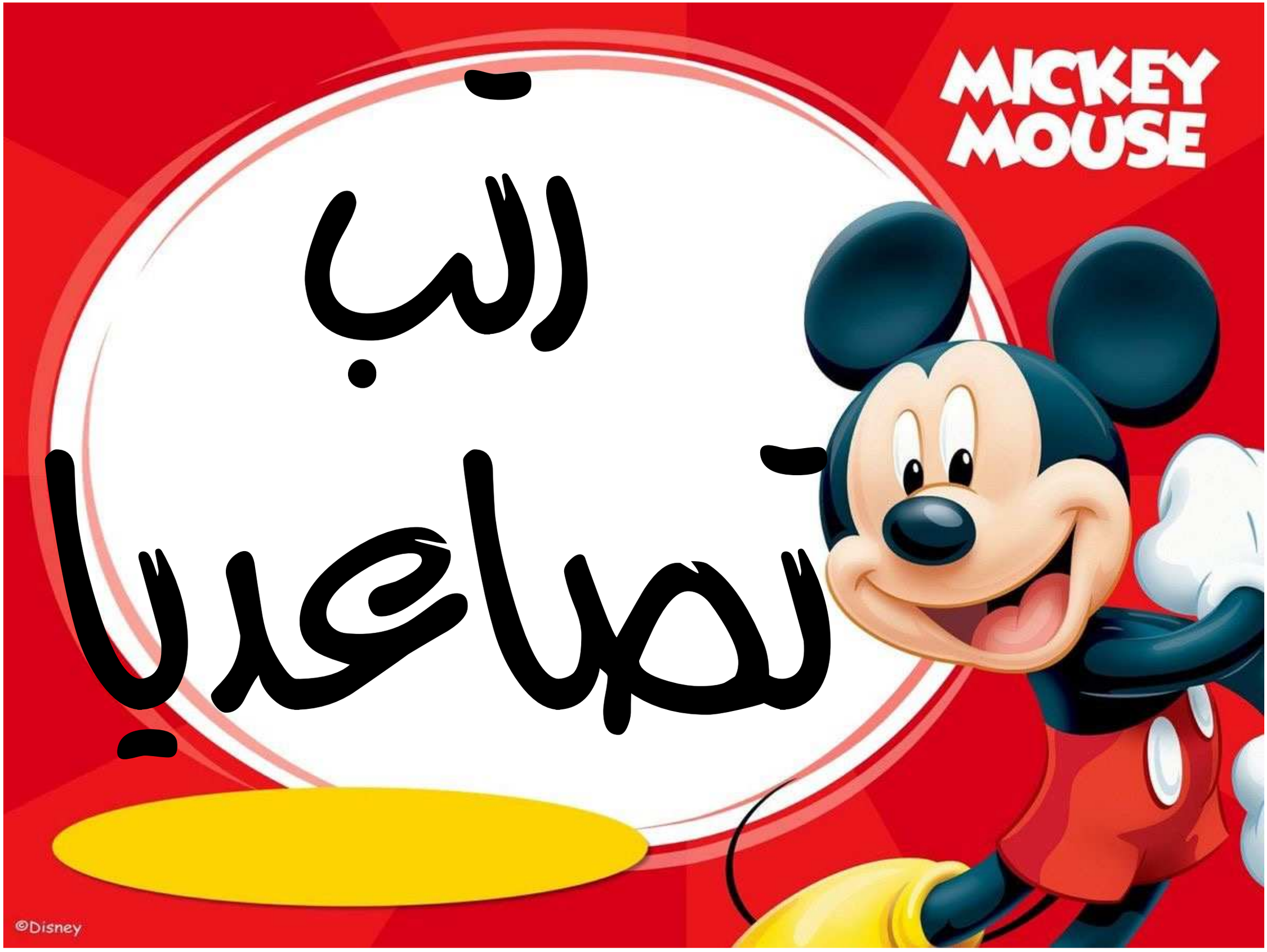
MICKEY MOUSE
الّب
تصاعديا
©Disney

MICKEY MOUSE

الب
تنالها

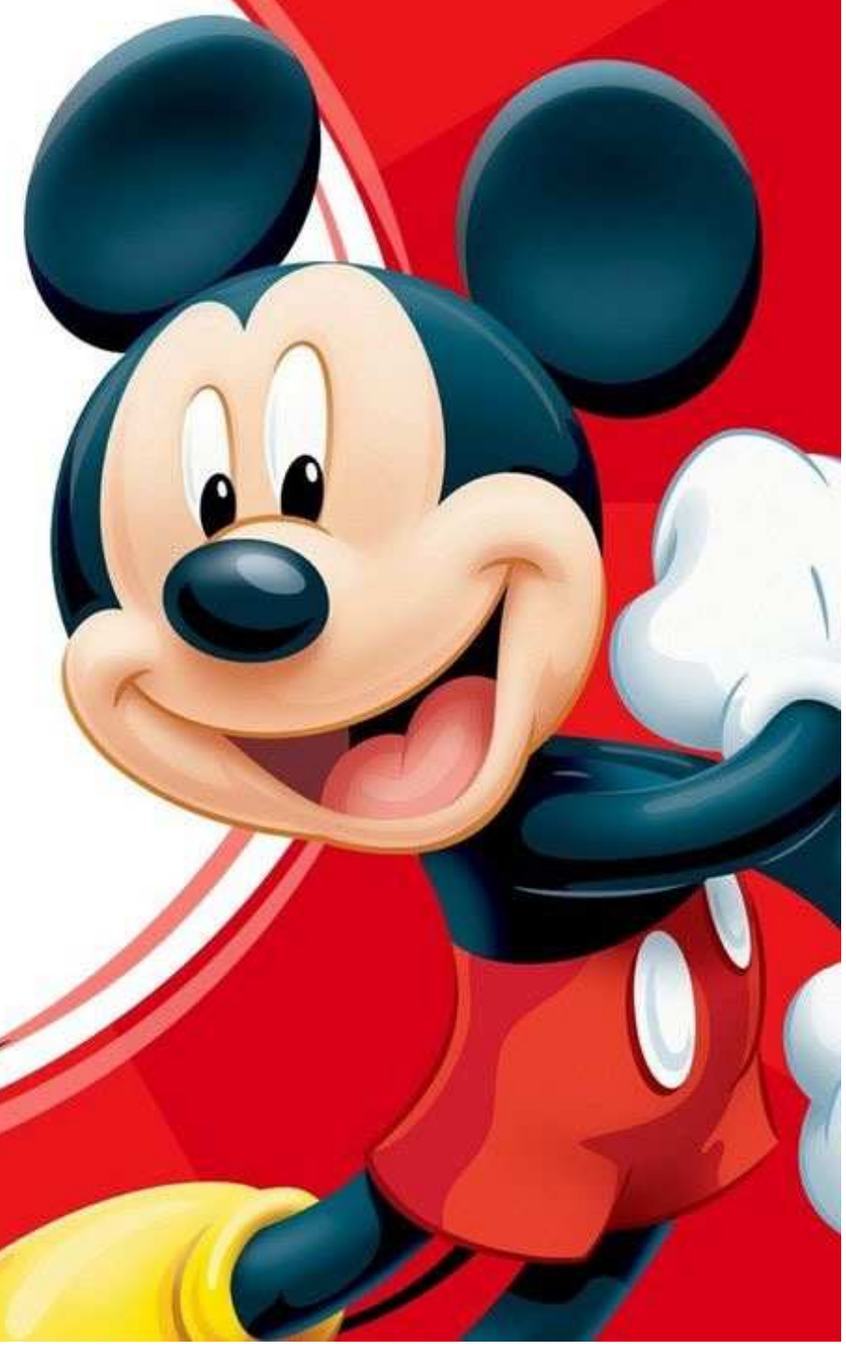

©Disney